© by KARIN KUNTZ

Wieviele findet ihr hier ... ?

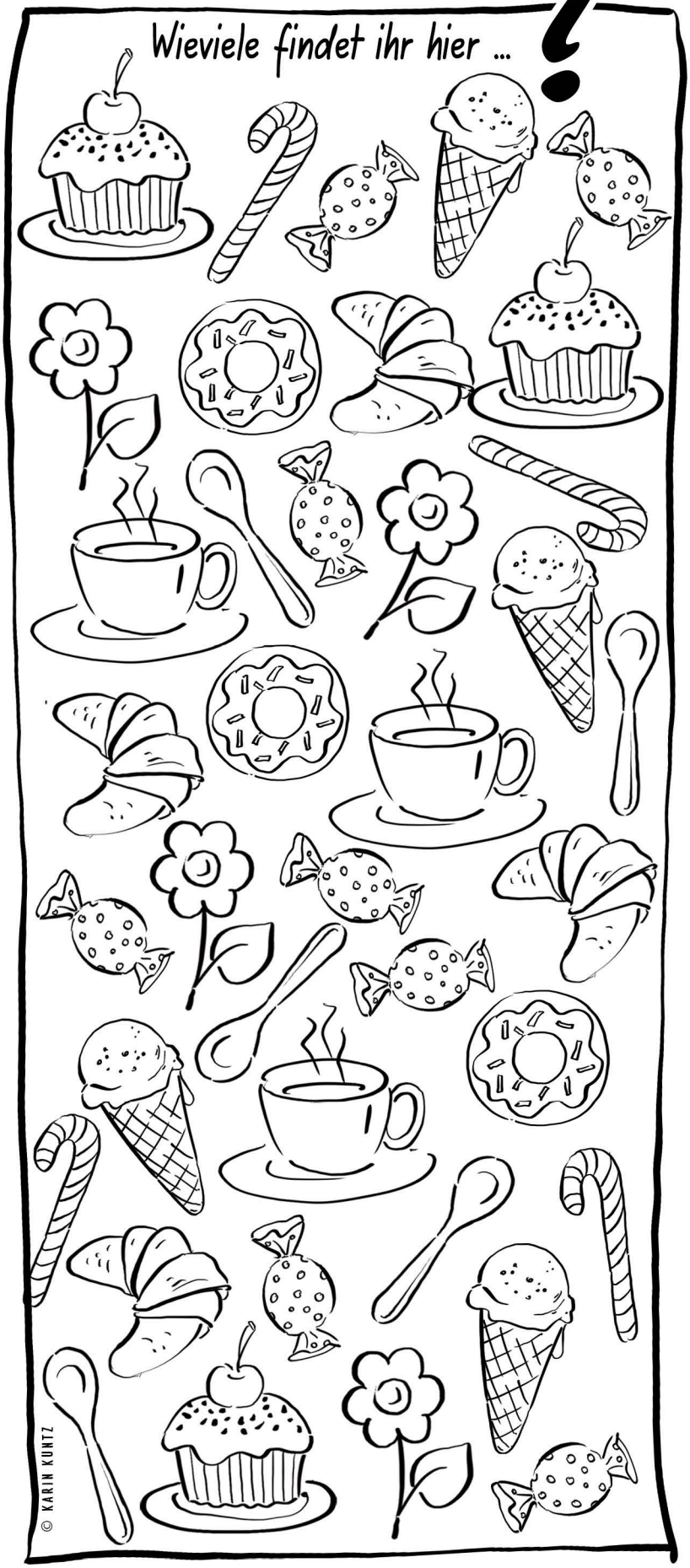

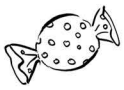 = _____ x

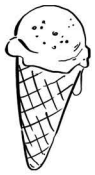 = _____ x

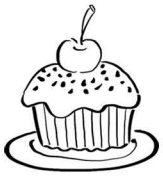 = _____ x

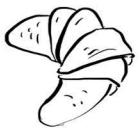 = _____ x

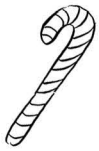 = _____ x

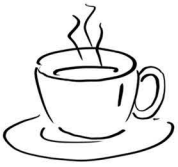 = _____ x

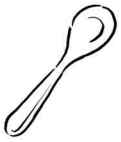 = _____ x

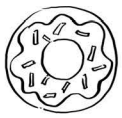 = _____ x

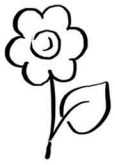 = _____ x

Wenn ihr richtig gezählt habt sind es zusammen: 38